لاحظ مواقع الأشياء الموجودة على المرصوفة

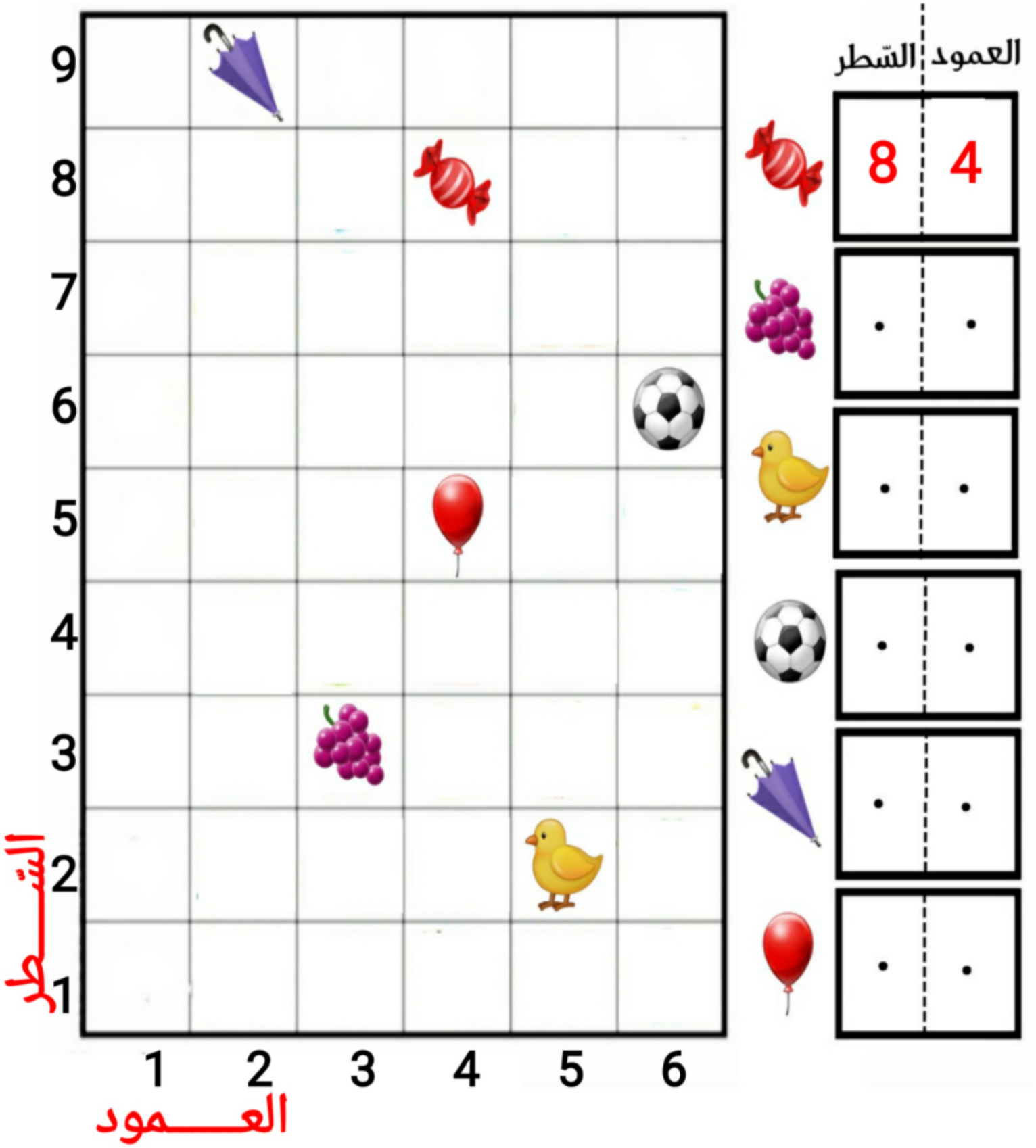

ثم املأ الفراغات بما يناسب كما في المثال

Kaw thar

لاحظ مواقع الأشياء الموجودة على المرصوفة ثم املأ الفراغات بما يناسب كما في المثال

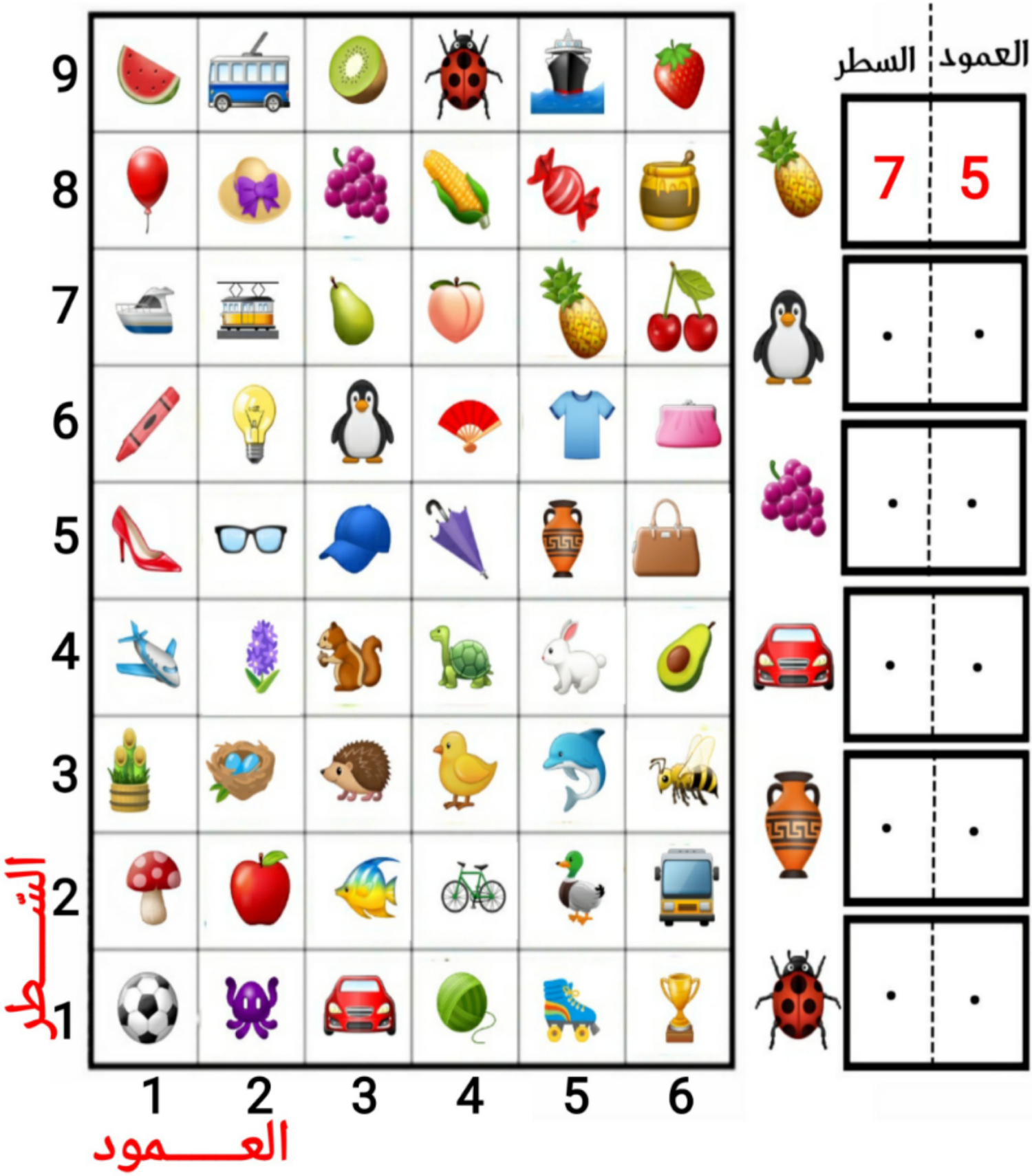

Kaw thar

املأ البطاقات بالأعداد المناسبة ثم أرسم الأقراص و املأ الفراغات

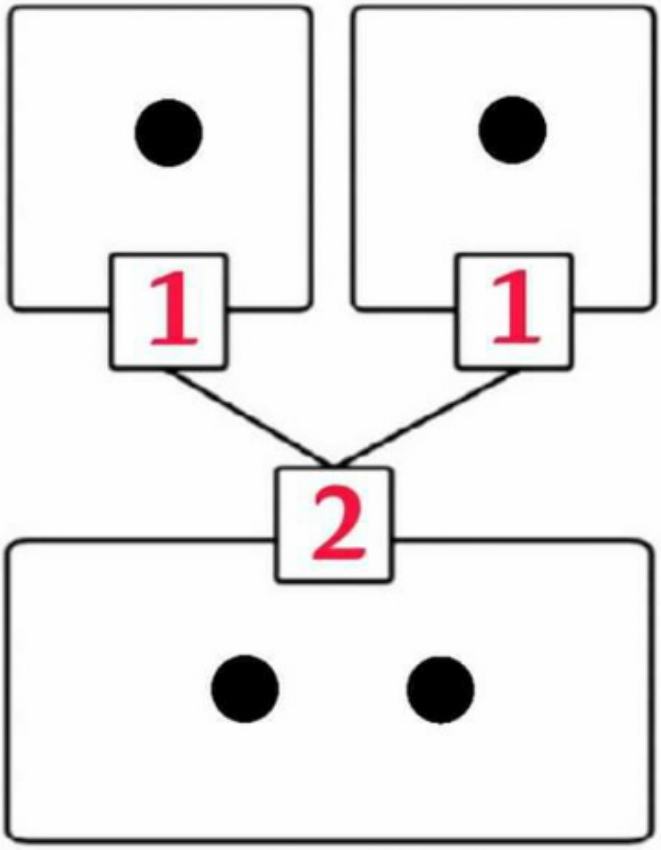

ضعف العدد 1 هو.....

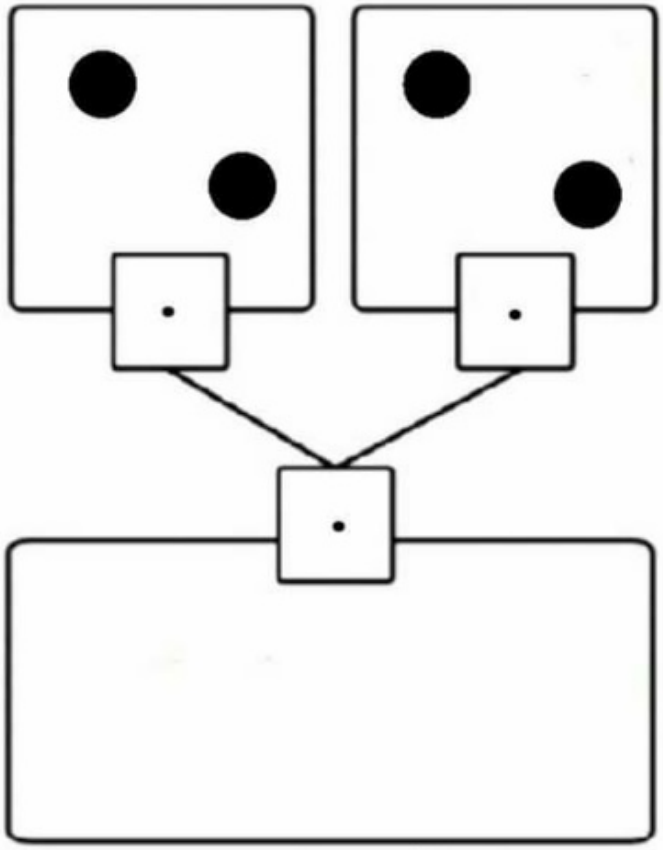

ضعف العدد 2 هو.....

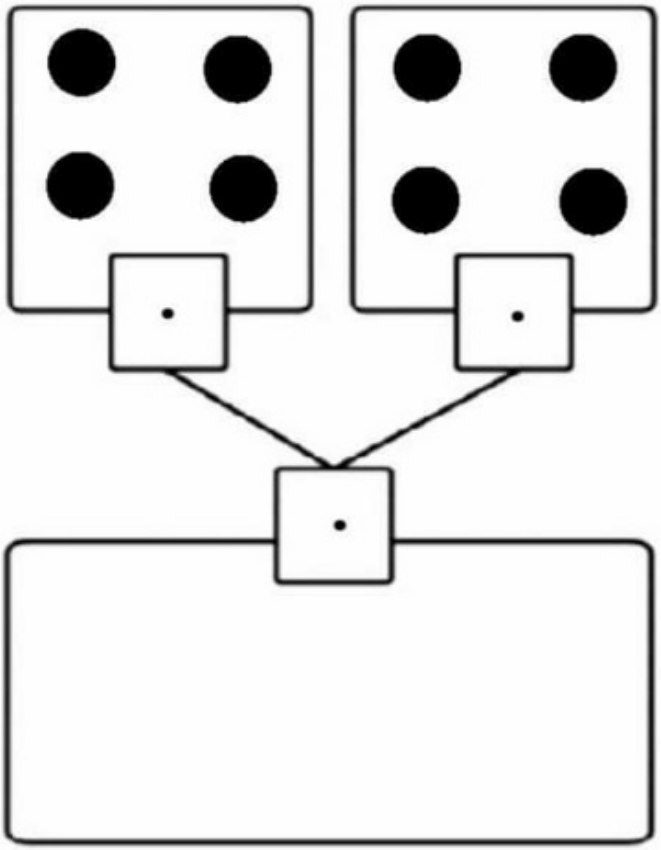

ضعف العدد 4 هو.....

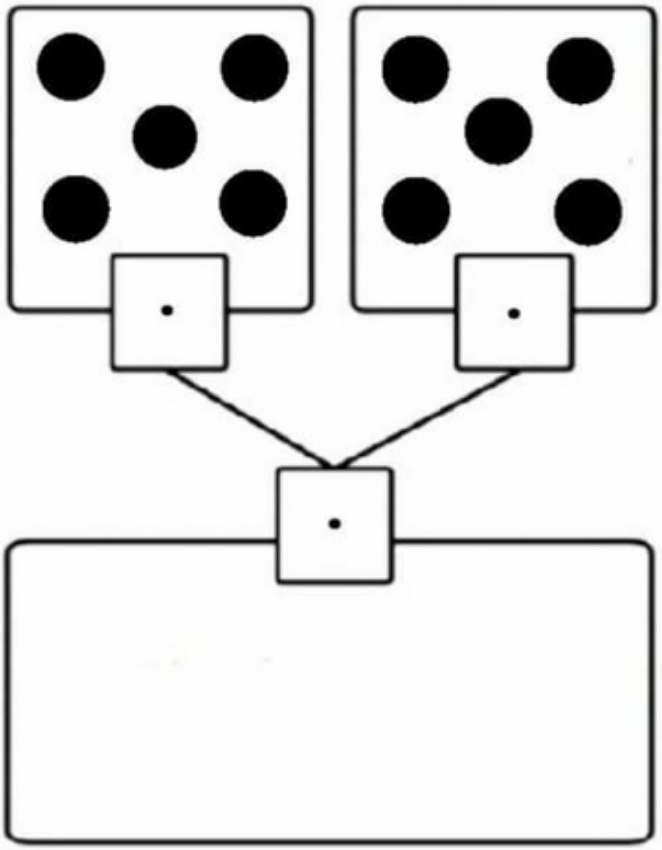

ضعف العدد 5 هو.....

Kaw thar

املأ البطاقات بالأعداد المناسبة ثم أرسم الأقراص و املأ الفراغات

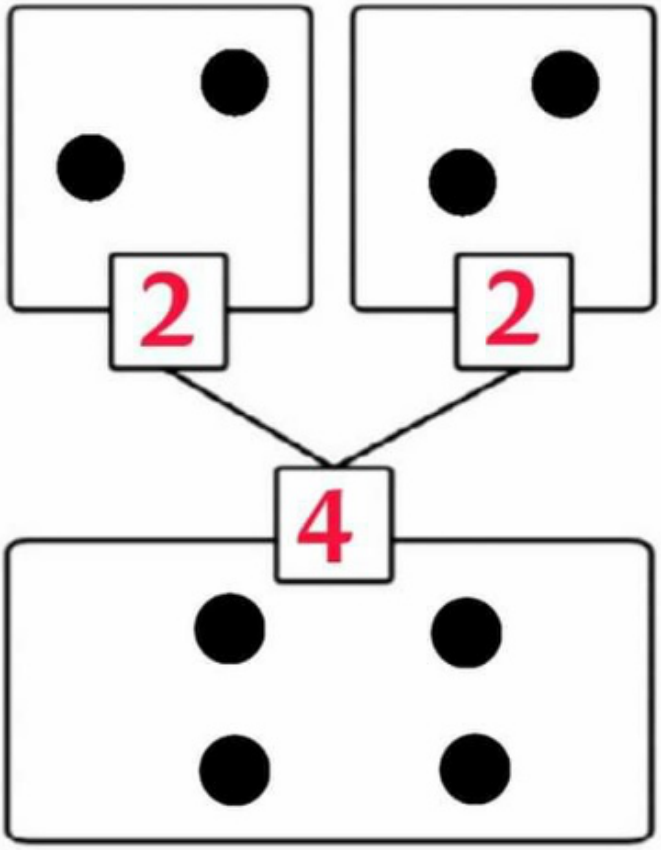

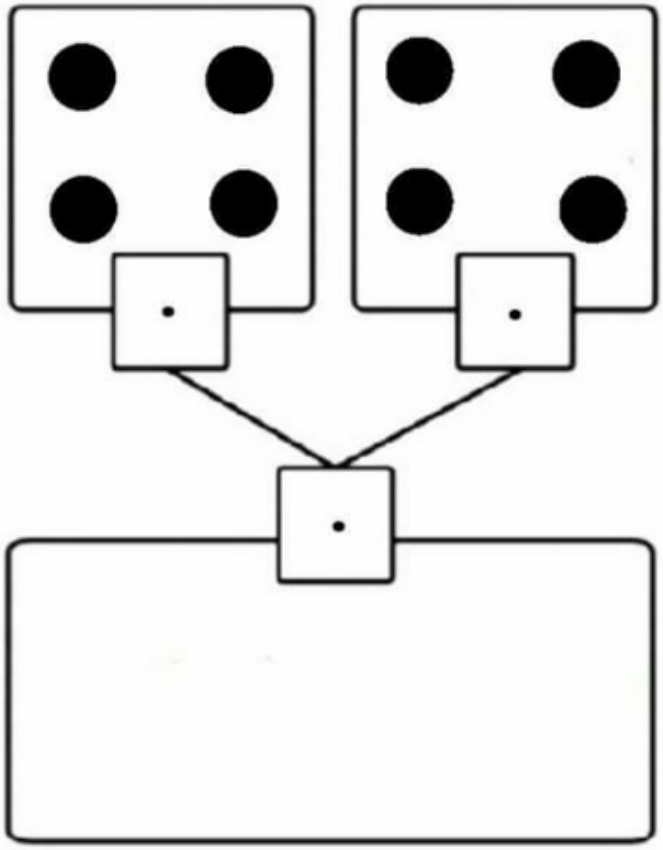

ضعف العدد 4 هو.....

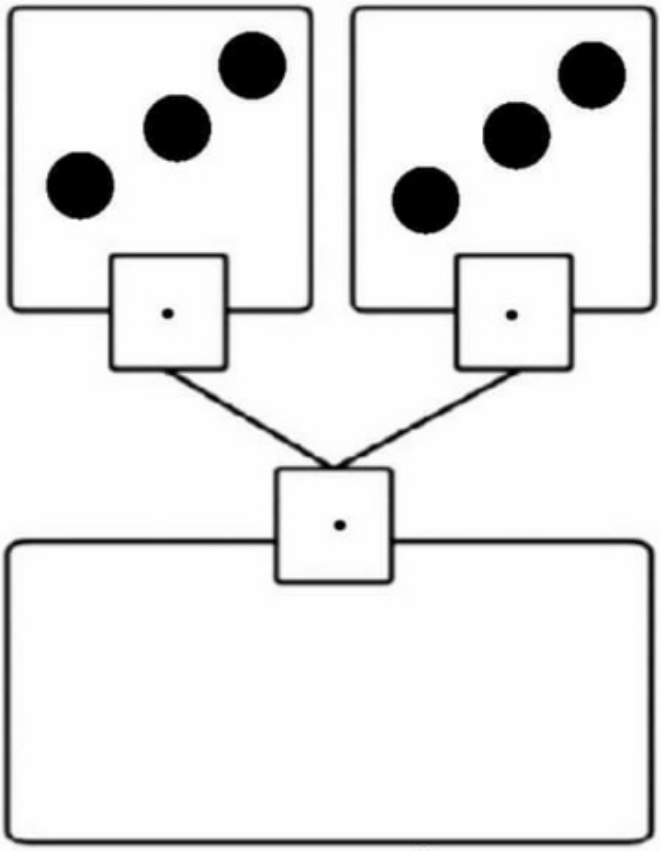

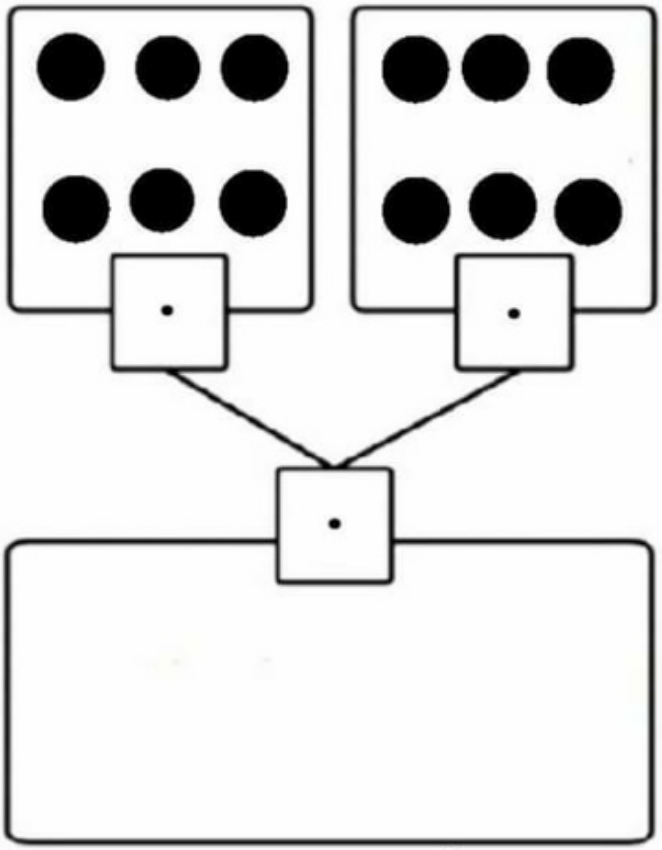

ضعف العدد 3 هو.....

ضعف العدد 6 هو.....

Kaw thar

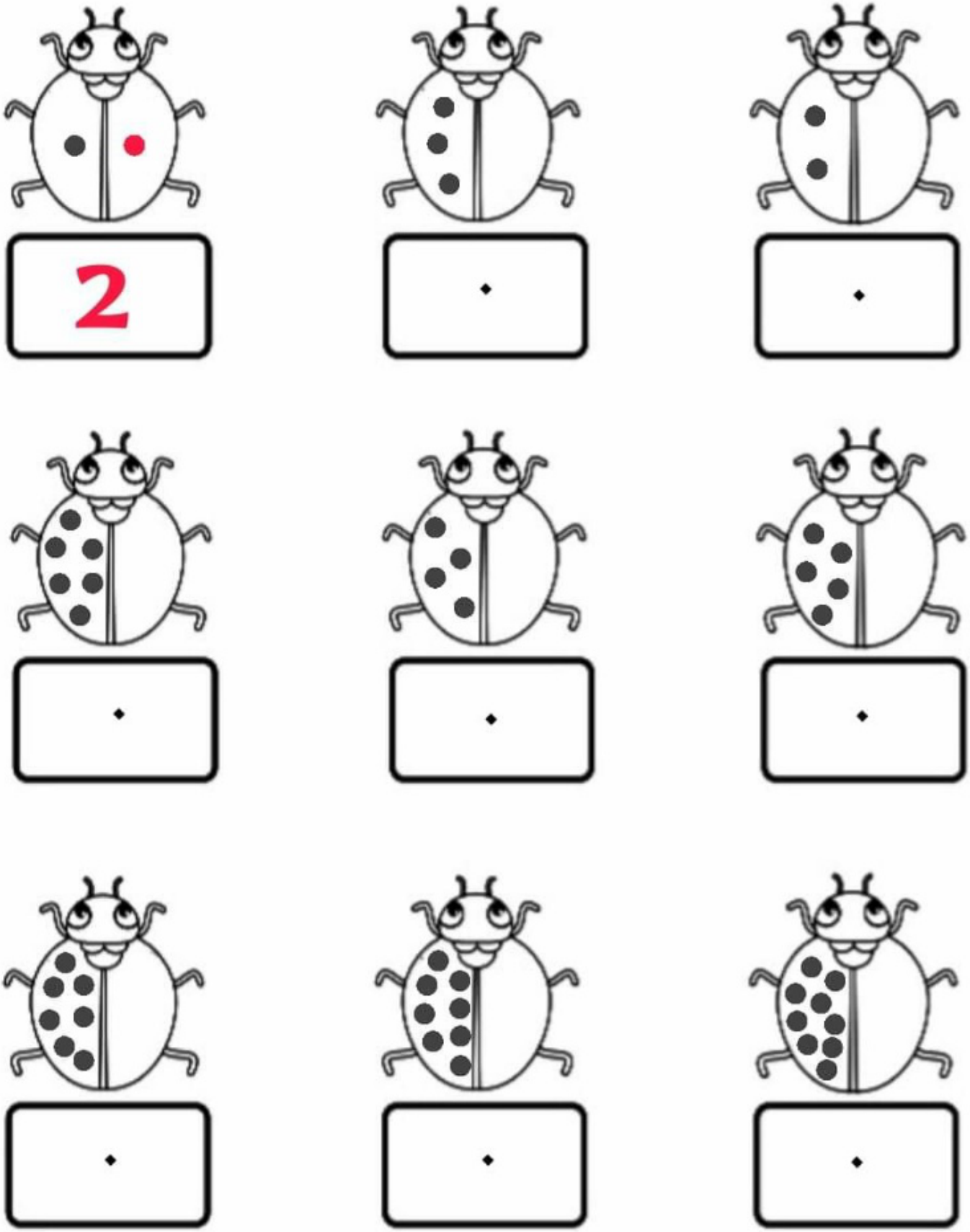

أكمل رسم نفس عدد النقاط الموجودة على الدعسوقة ثم
أكتب العدد داخل البطاقة كما في المثال

Kaw thar

أكمل ملأ البطاقات بالأعداد المناسبة ثم املأ الفراغات

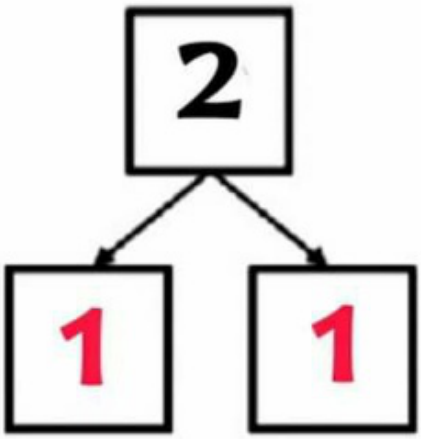

نصف العدد 2 هو 1

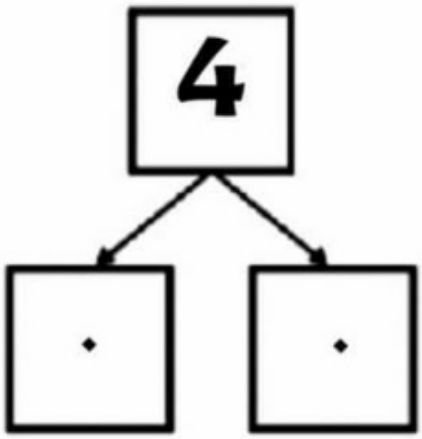

نصف العدد 4 هو.....

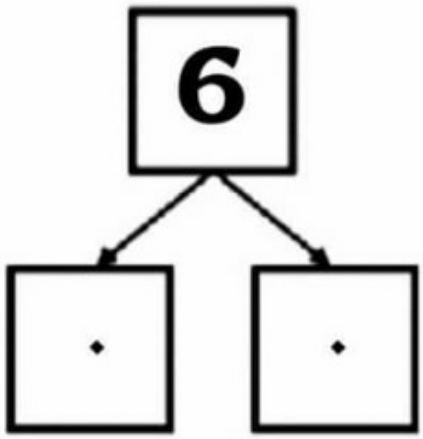

نصف العدد 6 هو.....

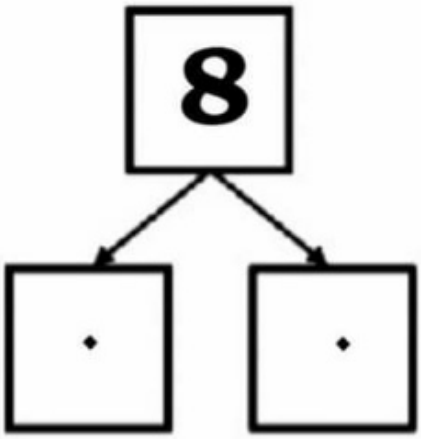

نصف العدد 8 هو.....

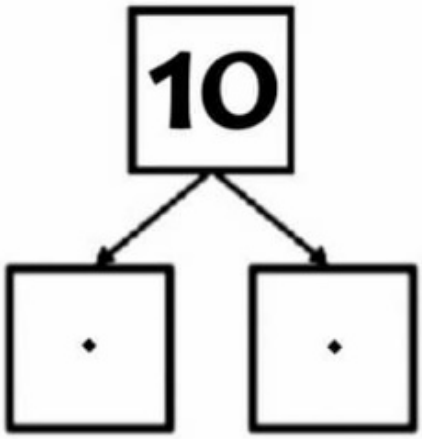

نصف العدد 10 هو.....

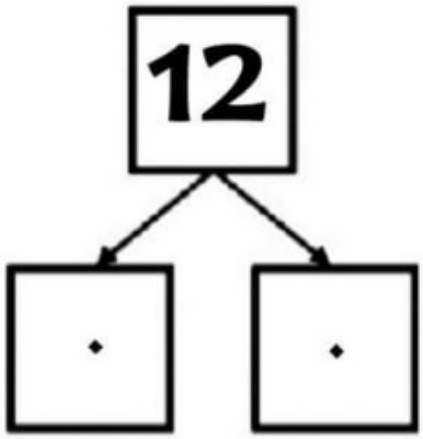

نصف العدد 12 هو.....

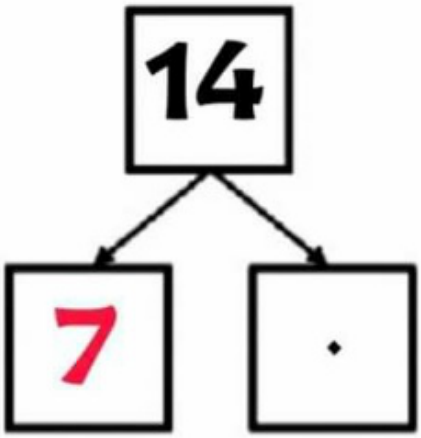

نصف العدد 14 هو.....

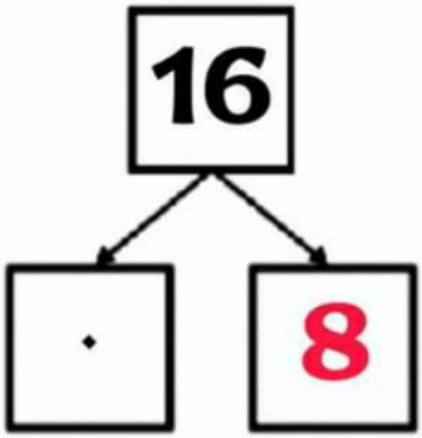

نصف العدد 16 هو.....

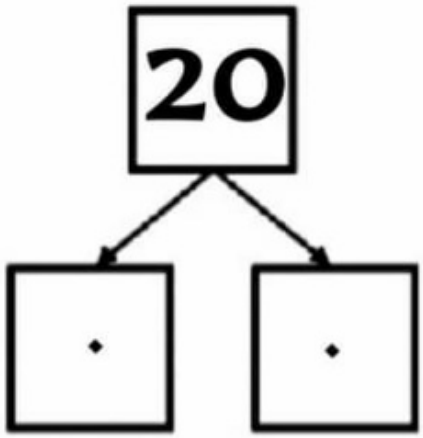

نصف العدد 20 هو.....

Kaw thar

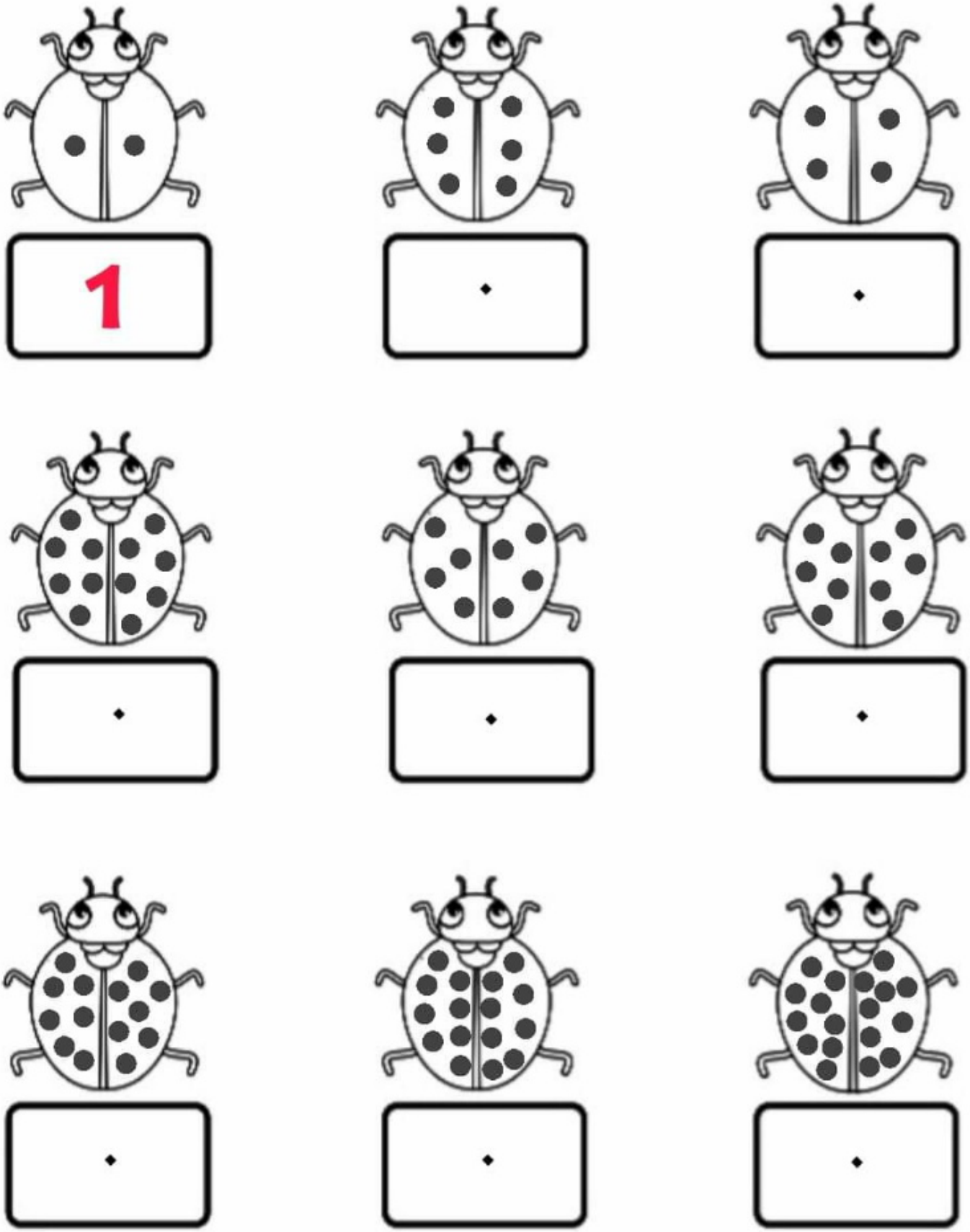

عدّ النقاط التي على الدعسوقة ثم اكتب نصف العدد في البطاقة في كل حالة كما في المثال

Kaw thar

* أكتب أسعار الأشياء في الجدول:

الأشياء	الأسعار
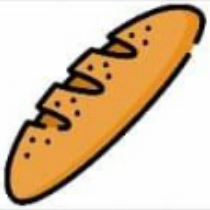	..... دِينَارًا
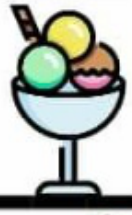	..... دِينَارًا
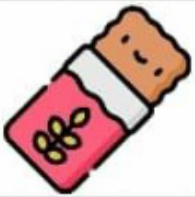	..... دِينَارًا
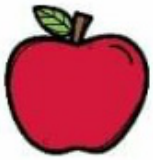	..... دِينَارًا
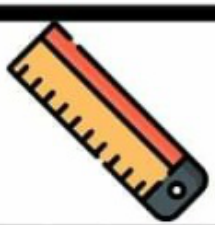	..... دِينَارًا
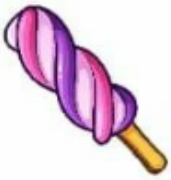	..... دَنَانِير

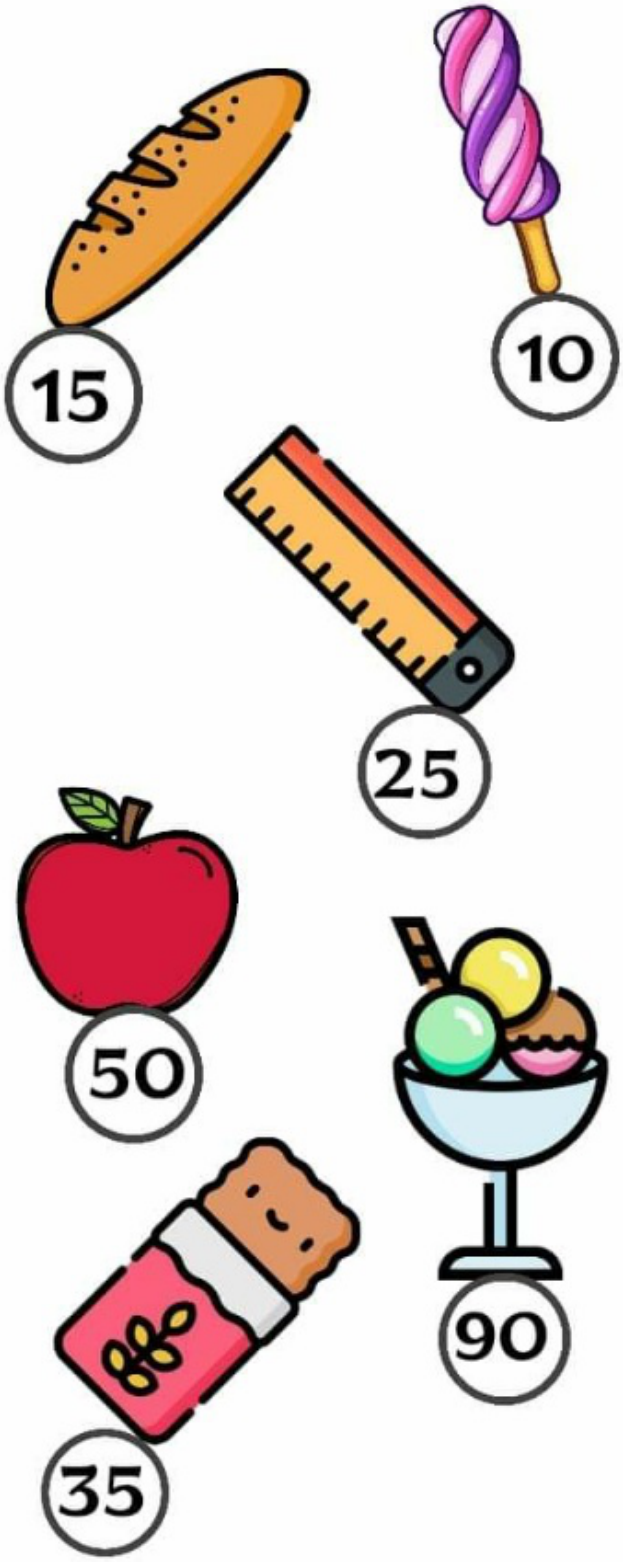

Kaw thar

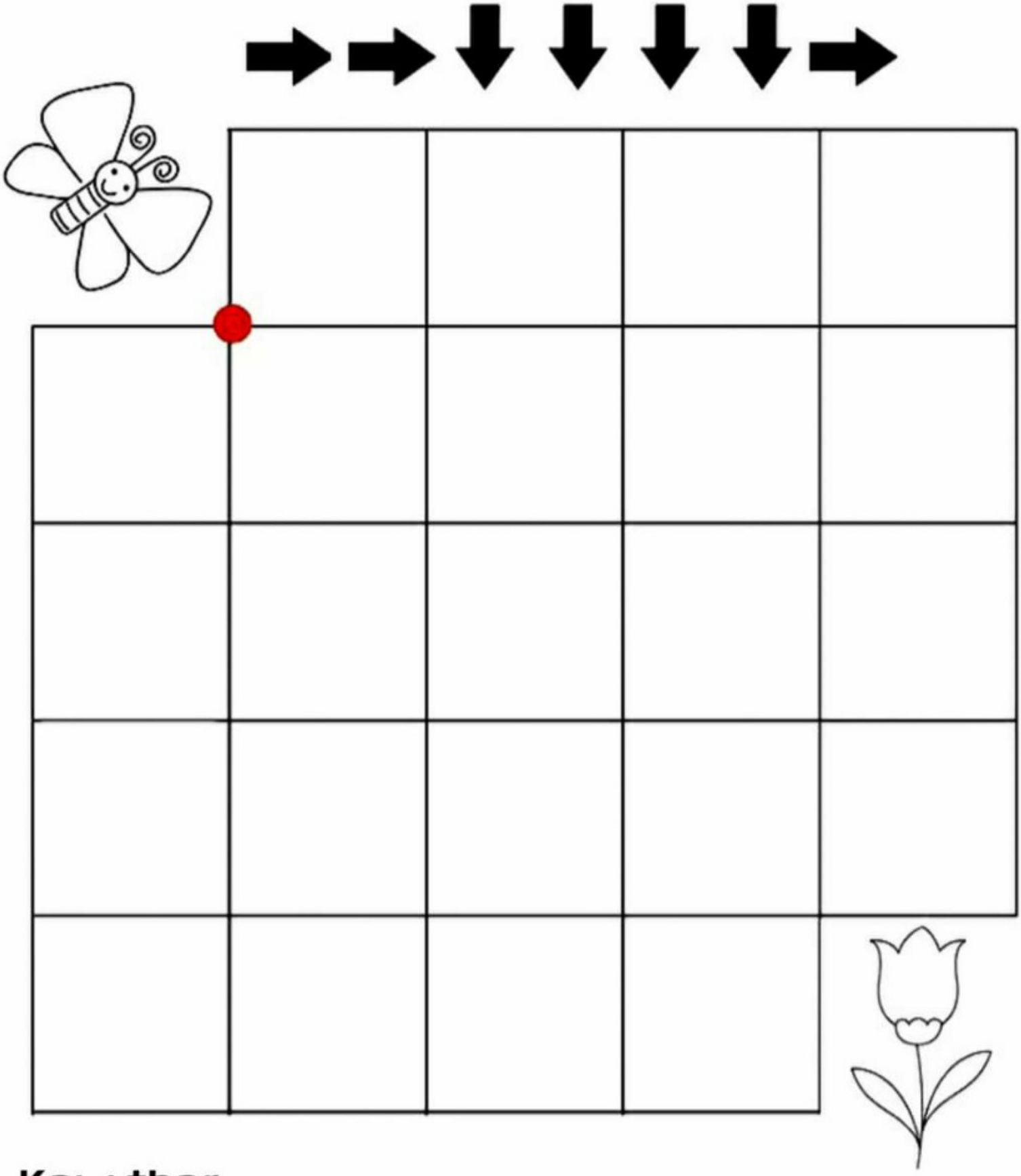

أرسم مسلك الفراشة على المرصوفة انطلاقا من النقطة الحمراء

Kaw thar

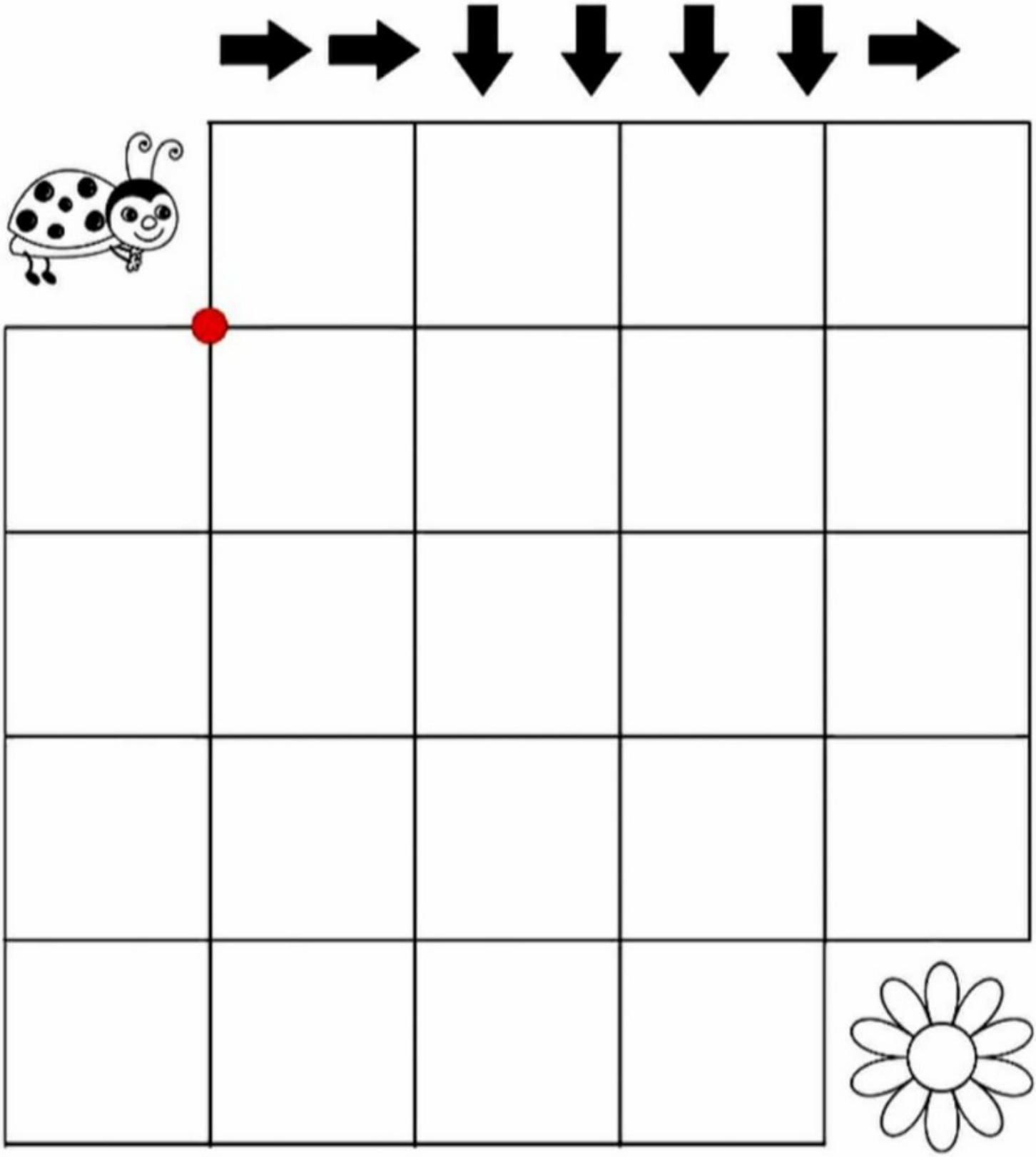

أرسم مسلك الدعسوقة على المرصوفة انطلاقا من النقطة الحمراء

Kaw thar

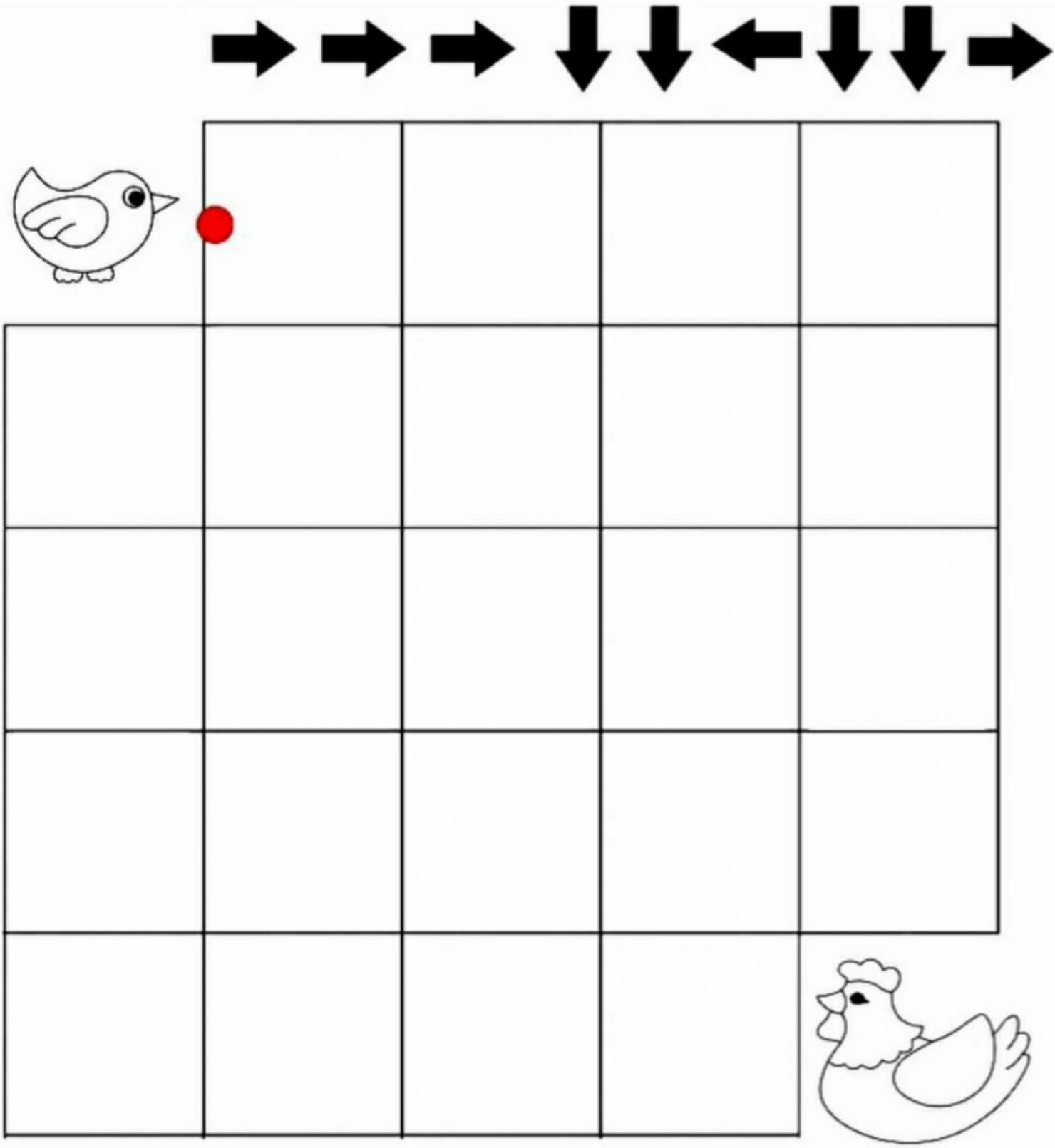

أرسم مسلك الصوص على المرصوفة انطلاقا من النقطة الحمراء

Kaw thar

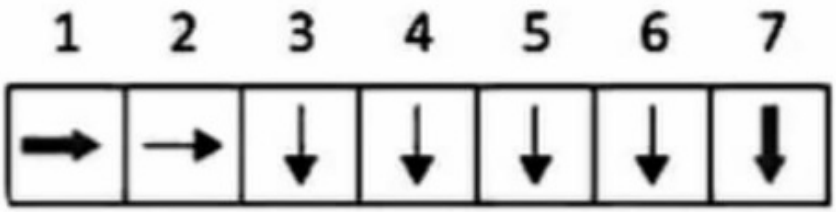

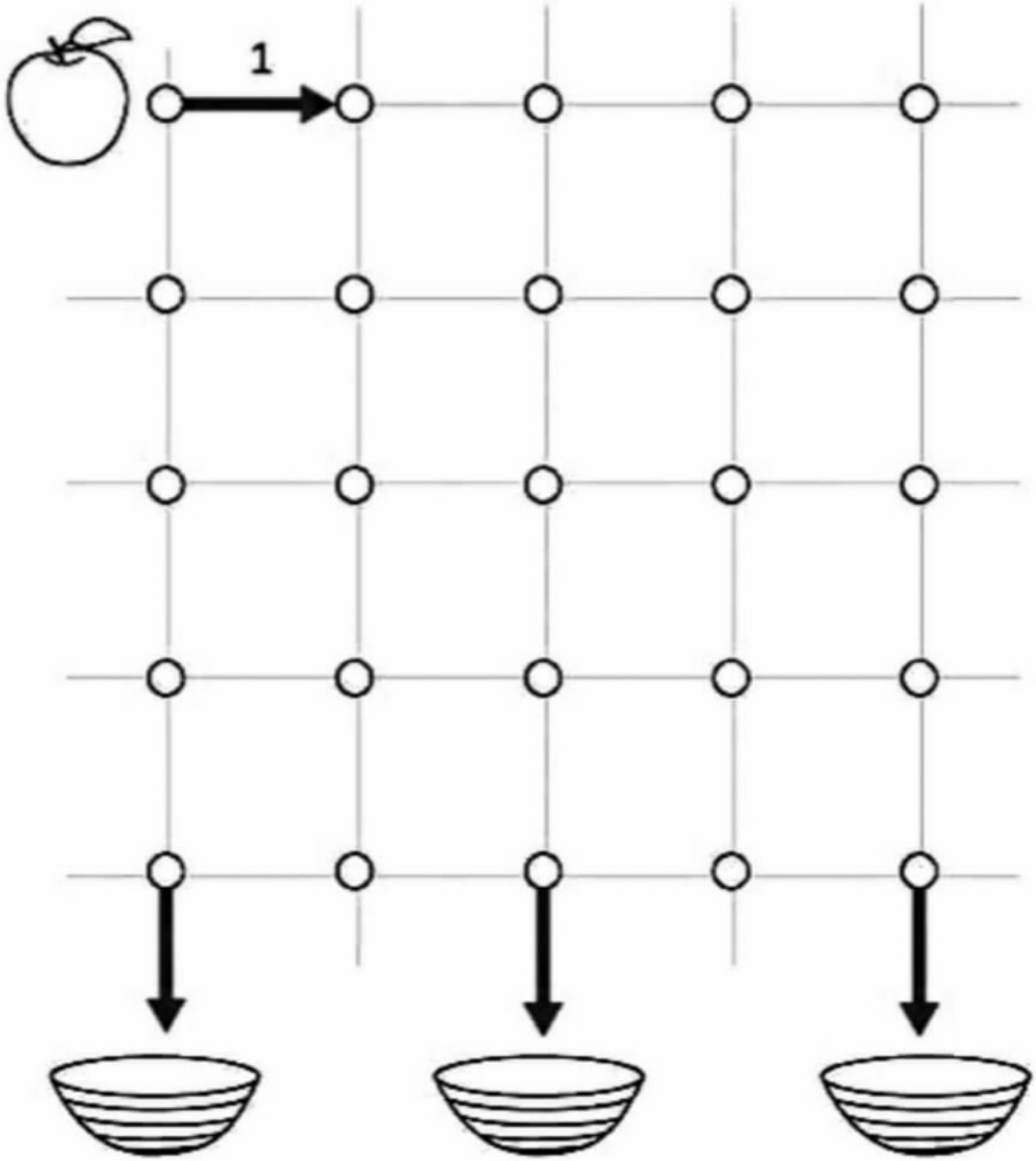

لون الصحن الذي ستوضع فيه التفاحة بعد تتبع المسلك الممثل بالأسهم و رسمه على المرصوفة

Kaw thar

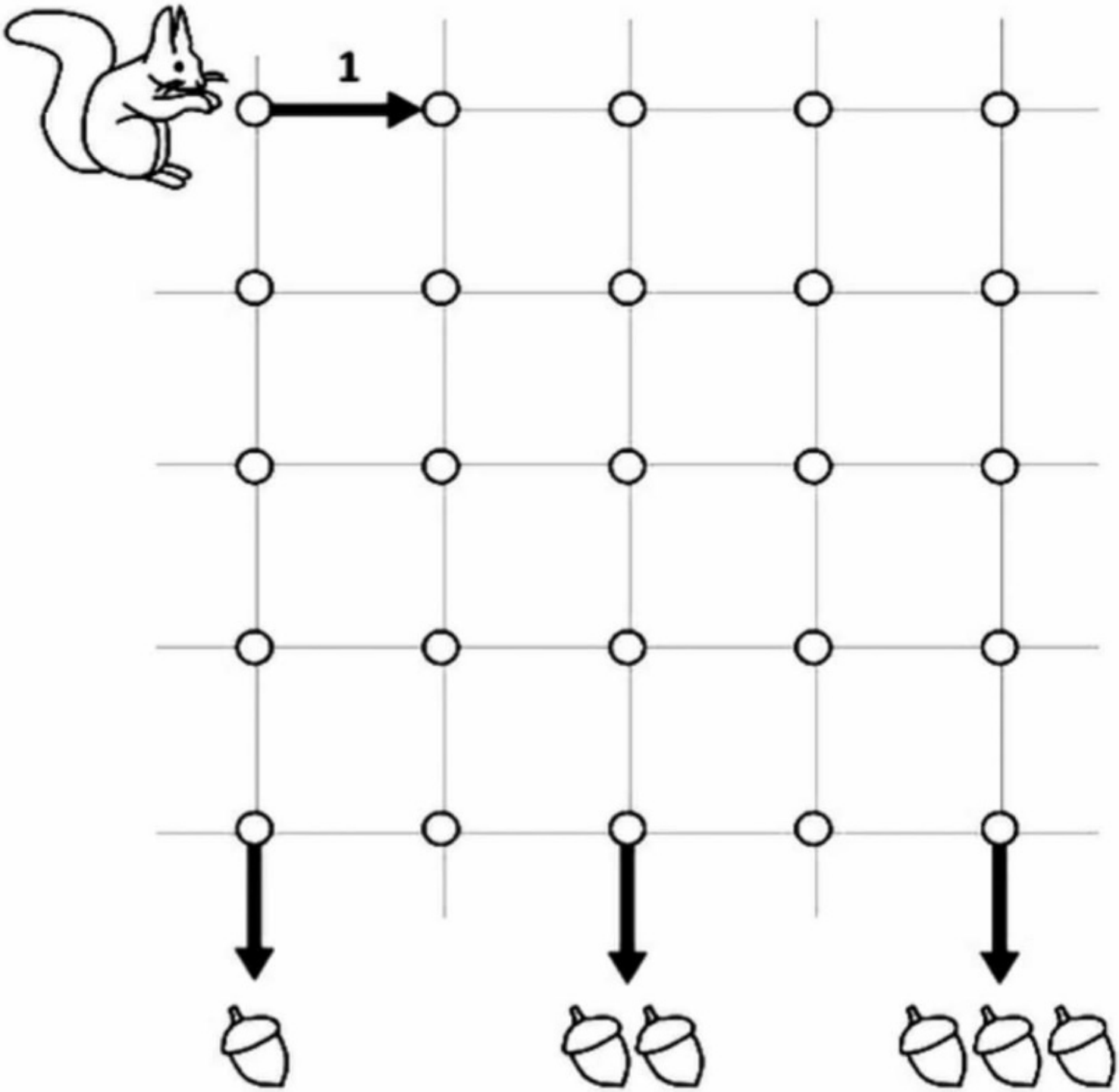

ساعد السنجاب للوصول إلى غذائه باتباع المسلك الممثل بالأسهم و رسمه على المرصوفة

1	2	3	4	5	6	7
→	↓	↓	→	↓	↓	↓

Kaw thar

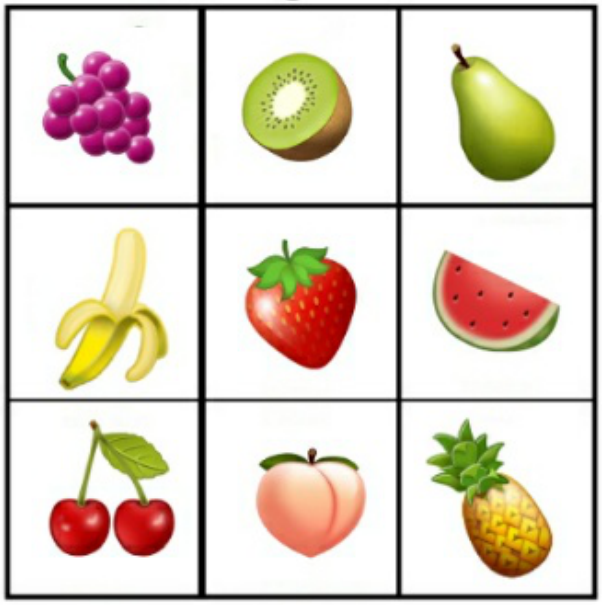

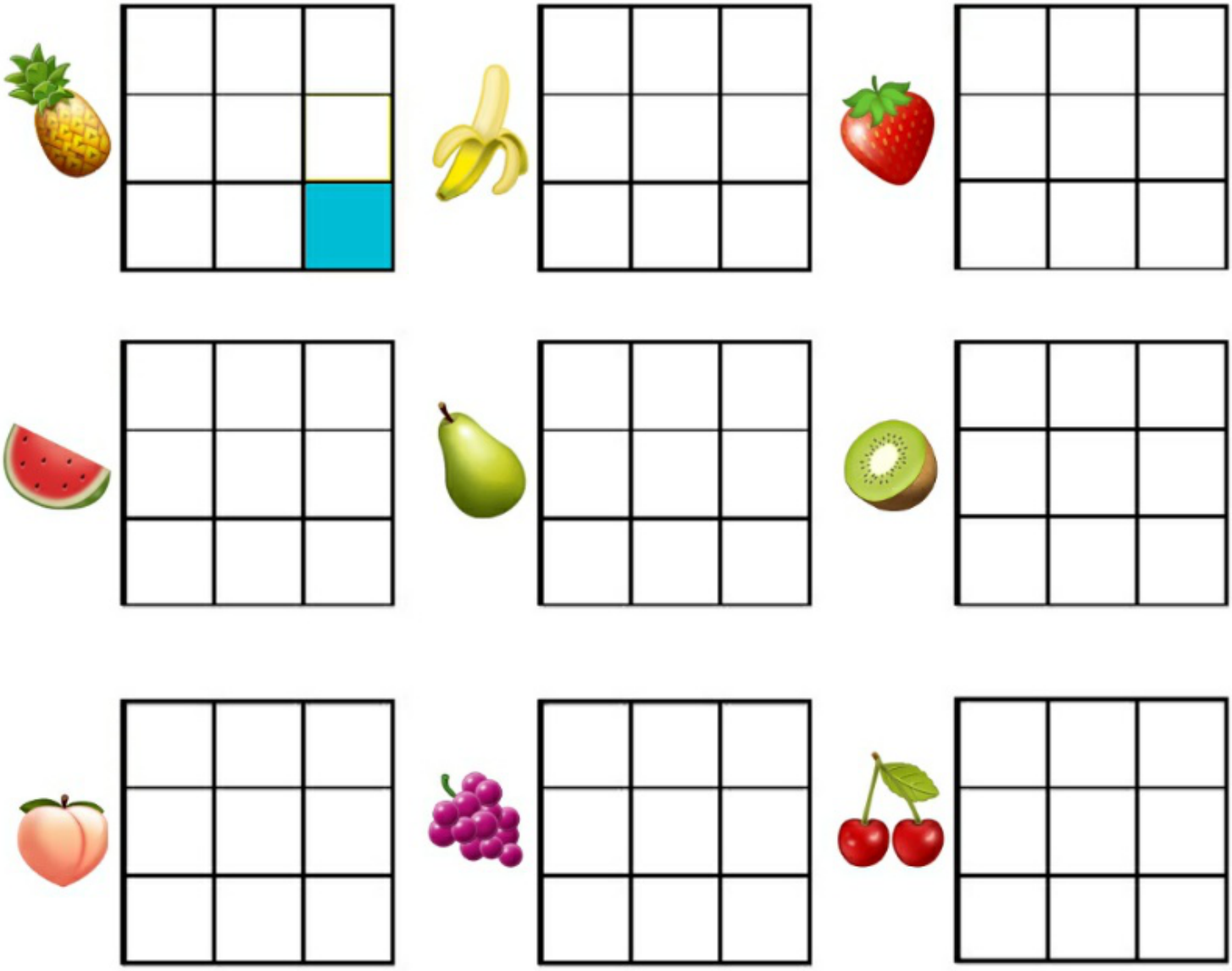

لاحظ مواقع الفواكه على المرصوفة ثم لون موقع كل فاكهة كما في المثال

Kaw thar

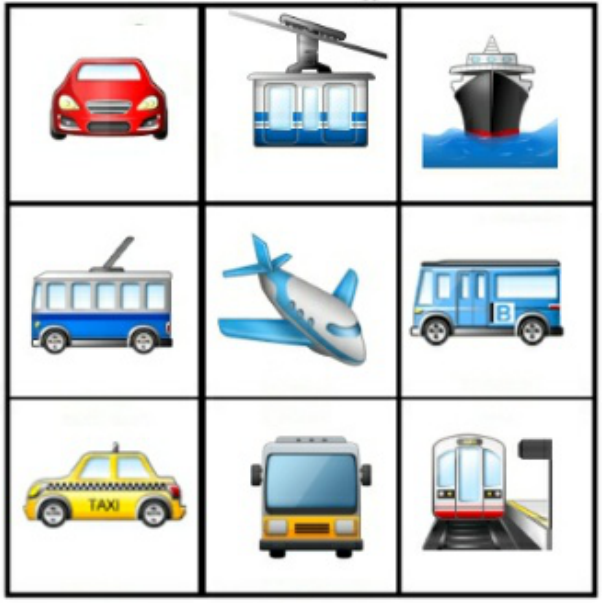

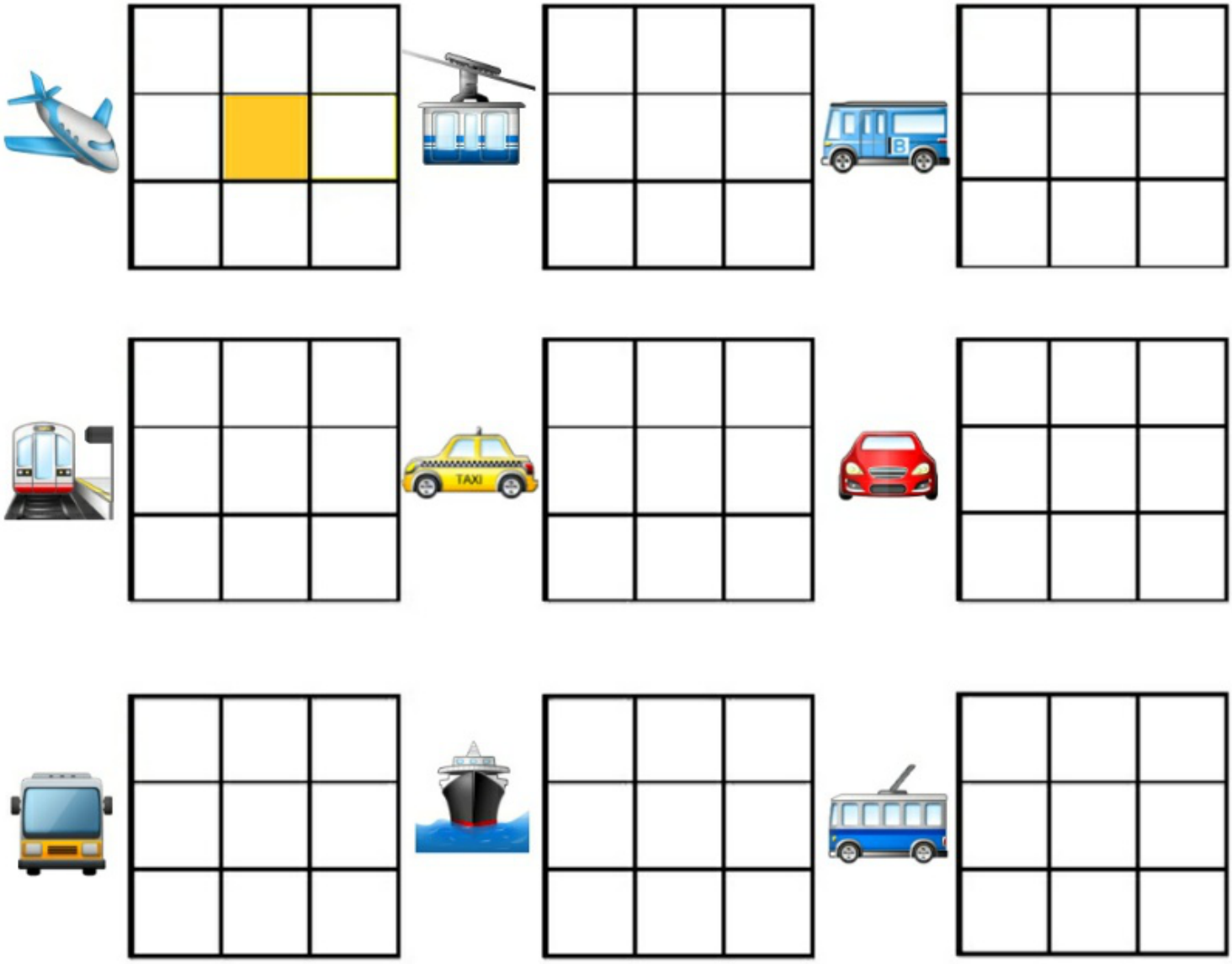

لاحظ مواقع وسائل النقل على المرصوفة ثم لون موقع كل وسيلة كما في المثال

Kaw thar

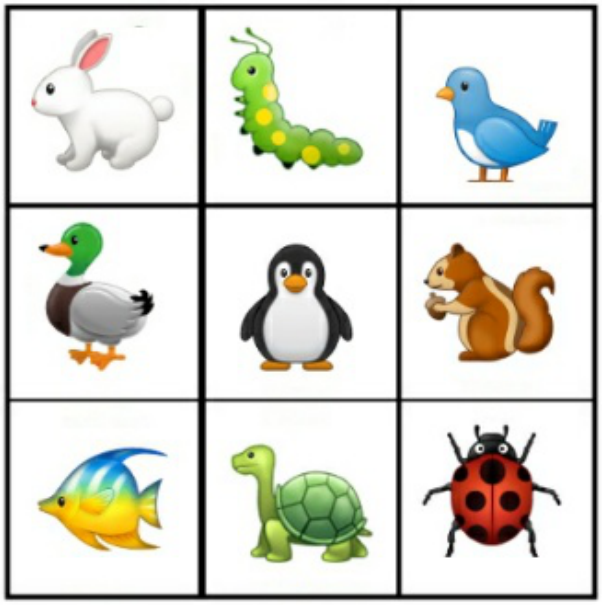

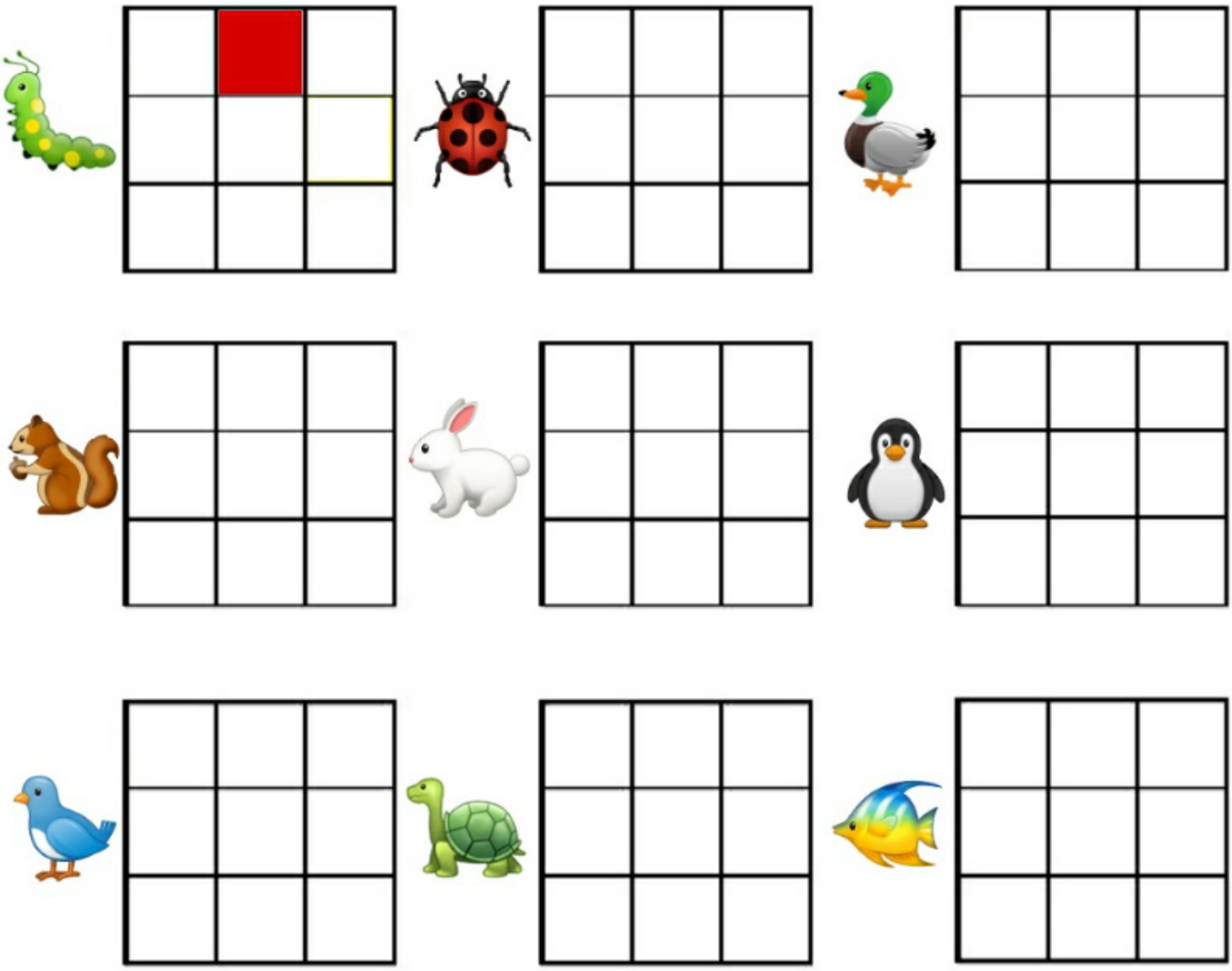

لاحظ مواقع الحيوانات على المرصوفة ثم لون موقع كل حيوان كما في المثال

Kaw thar