المستوى: الأولى ابتدائي (1AP) جوان : 2014

اختبار الفصل الثالث في مادة التربية العلمية

النشاط الأول :

ألاحظ الحيوانات التالية و أملأ الفراغ بعبارة "أليف" أو "متوحش" .

.....	.....	.....
.....	.....	.....

النشاط الثاني :

أكتب (و) إن كان الحيوان وَلودًا، و (ب) إن كان بيوضاً داخل القرص .

النشاط الثالث :

أصل كلّ أداة بمجال استعمالها .

لِلتّسْطِيرِ

لِلْكِتَابَةِ

لِلْقصّ

النشاط الرابع :

أرتب الأحداث التالية بوضع الأرقام من (1) إلى (5) .

النشاط الخامس :

ألاحظ هذه النبتة ثم أملأ البيانات اللازمة .

....

النشاط السادس :

أصنّفُ المواد التّالية بوضع العلامة (x) في الخانة المناسبة .

	للتّنظيف	للتّطهير
الغاسول		
معجون الأسنان		
مسحوق الملابس		
ماء جافيل		
الصّابون		

DzLibrary.com

المستوى: الأولى ابتدائي (1AP) جوان : 2014

التصحيح النموذجي لاختبار الفصل الثالث في مادة التربية العلمية

النشاط الأول :

ألاحظ الحيوانات التالية و أملأ الفراغ بعبارة "أليف" أو "متوحش" .

1.5 / 1.5

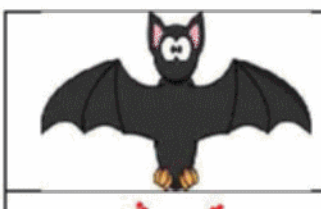	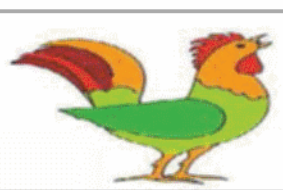	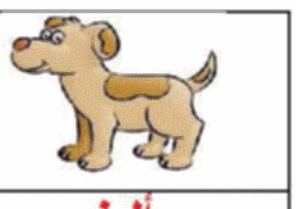
متوحش	أليف	أليف
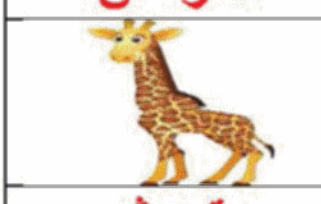	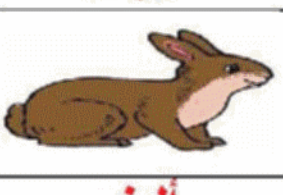	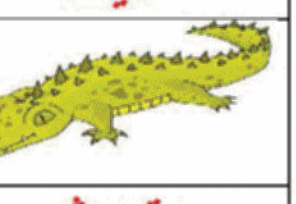
متوحش	أليف	متوحش

النشاط الثاني :

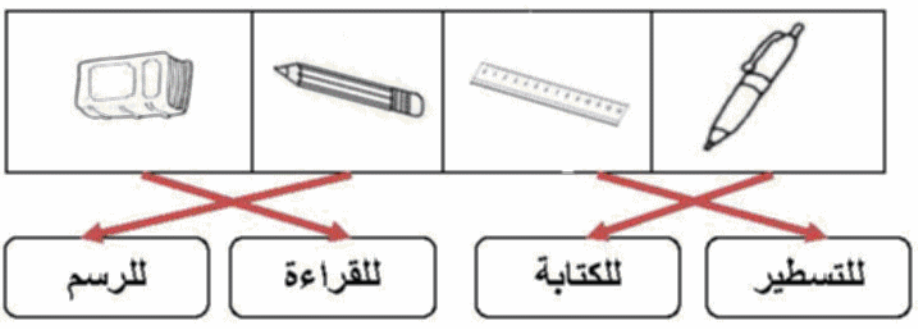

أصل كلّ أداة بمجال استعمالها .

1 / 1

النشاط الثالث :

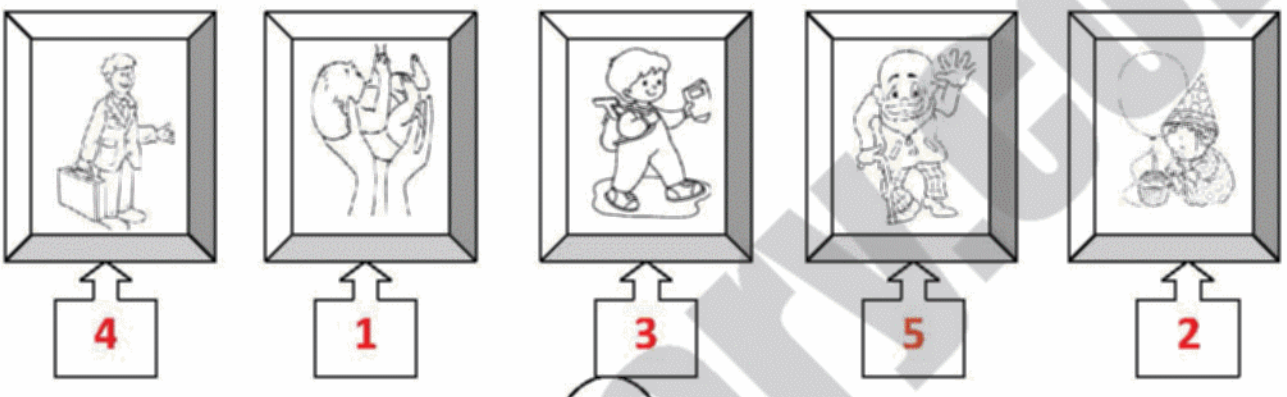

1.25 / 1.25

أرتب الأحداث التالية بوضع الأرقام من (1) إلى (5) .

النشاط الرابع :

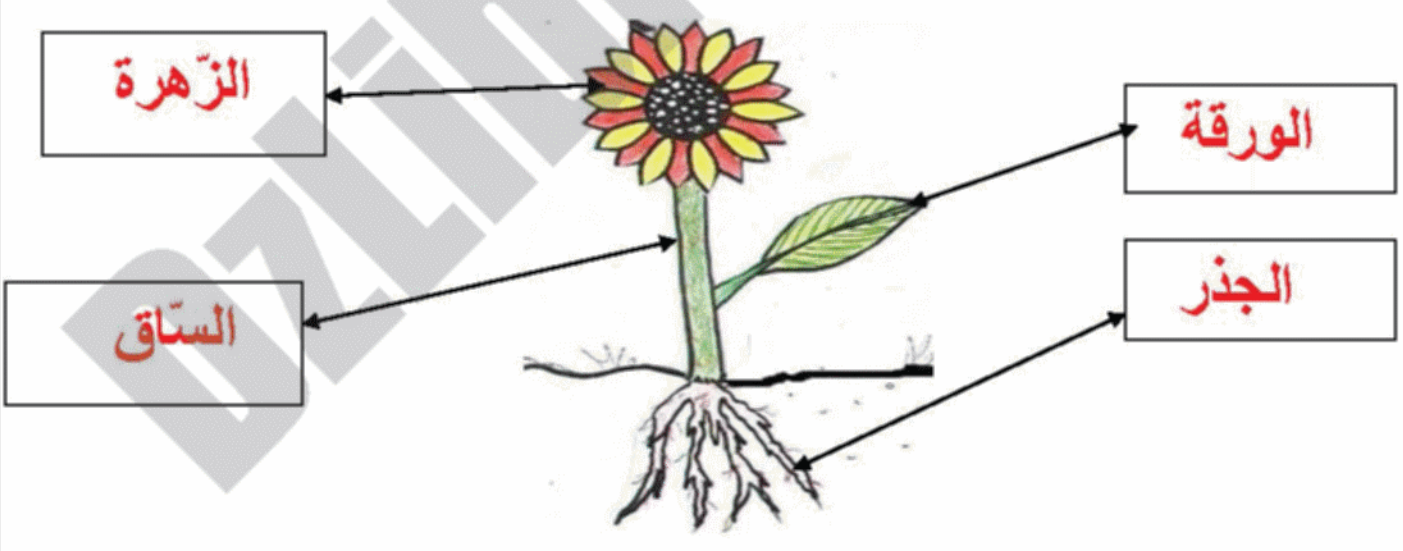

2 / 2

ألاحظ هذه النبتة ثم أملأ البيانات اللازمة .

النشاط الخامس :

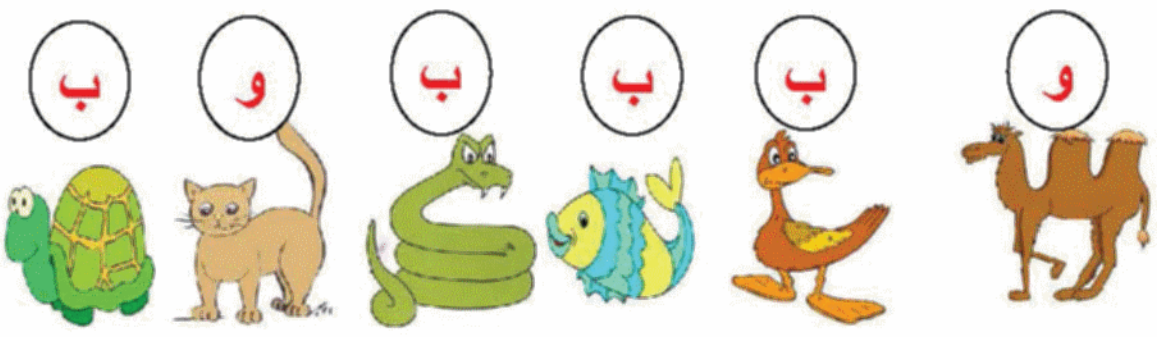

3 / 3

أكتب (و) إن كان الحيوان وَلودًا، و (ب) إن كان بيوضاً داخل القرص .

النشاط السادس :

1.25 / 1.25

اضع العلامة (×)في الخانة المناسبة .

المواد	للتنظيف	للتطهير
مسحوق الملابس	×	
الصابون	×	
ماء الجافيل		×
الغاسول	×	
غاسول الأواني	×	

Dzlibrary.com